NOMBRE _____ **FECHA** _____

Encuentra la coincidencia Hoja 2

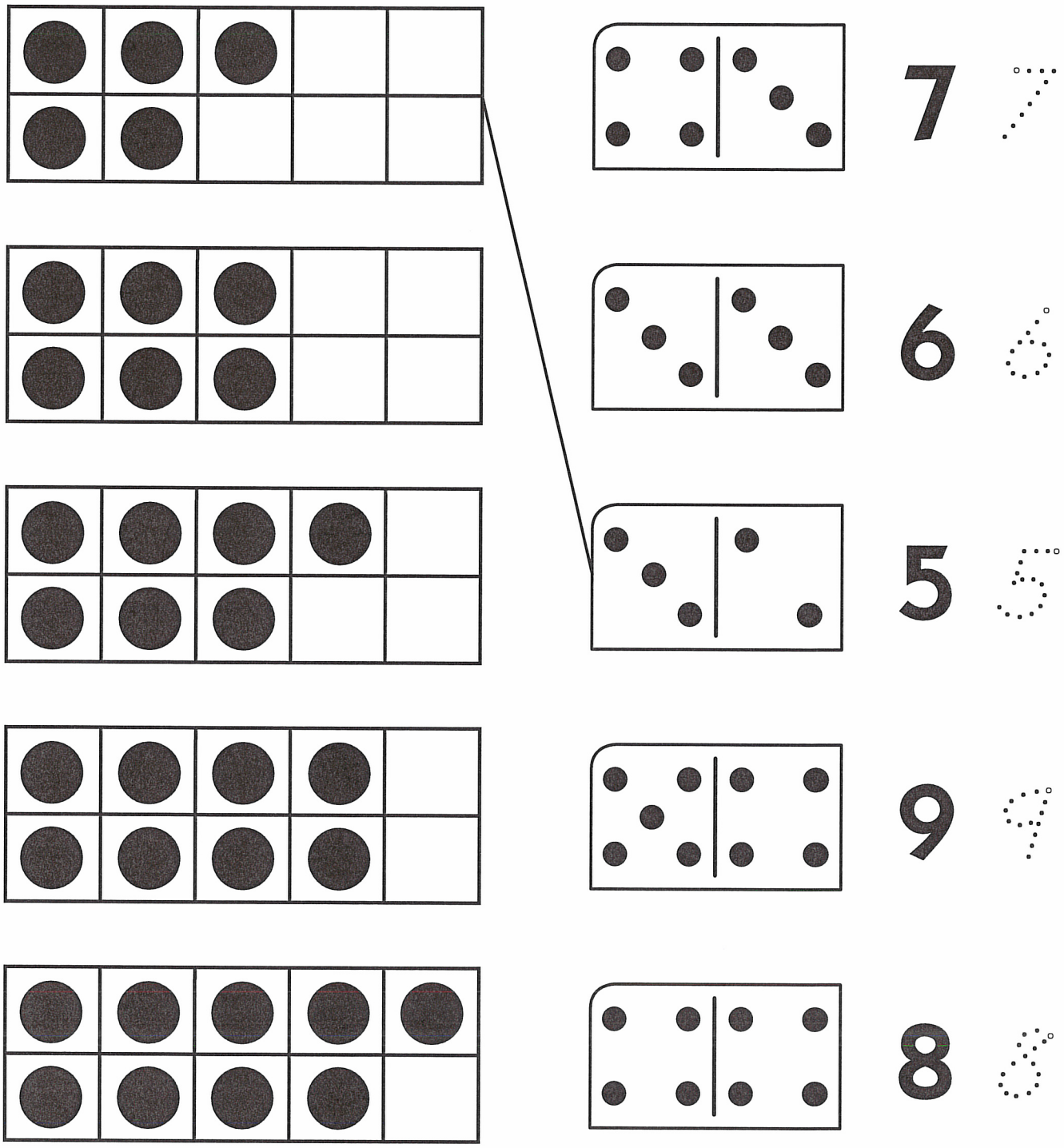

Traza una línea para de marcos de 10 para el dominó que tenga el mismo número de puntos. Traza los números.

© The Math Learning Center

NOMBRE _____ **FECHA** _____

Más insectos en cajas

Cuenta los insectos en cada marco. Traza una línea para el dominó que tenga el mismo número. Traza los números.

1

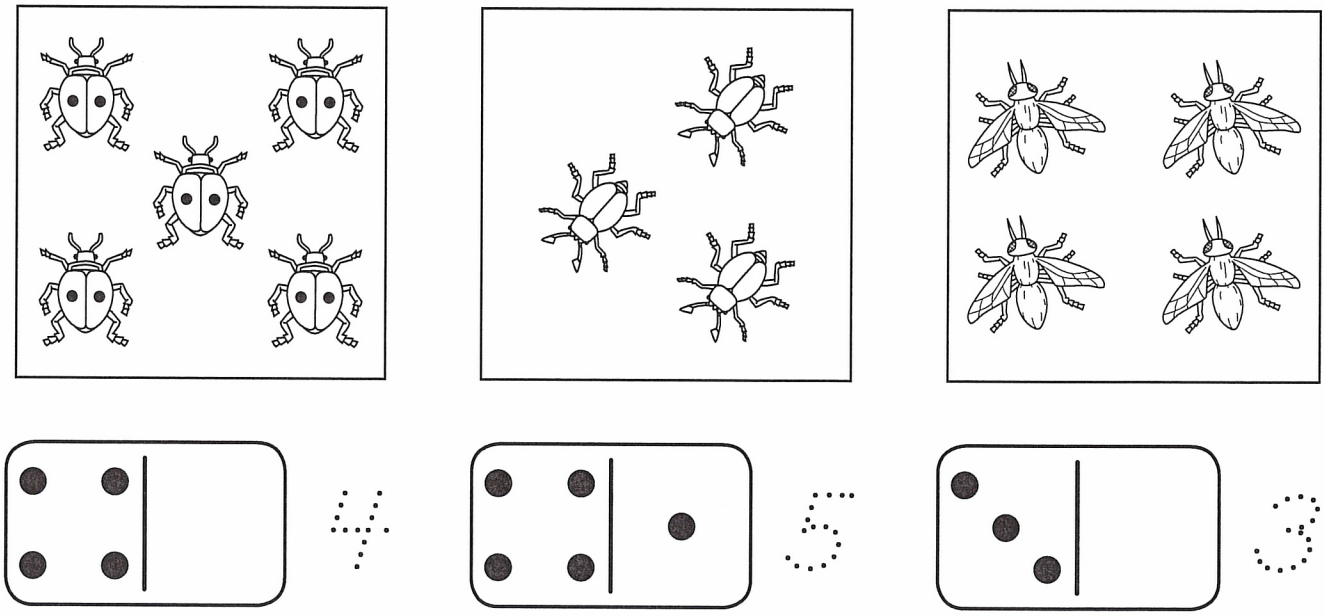

2

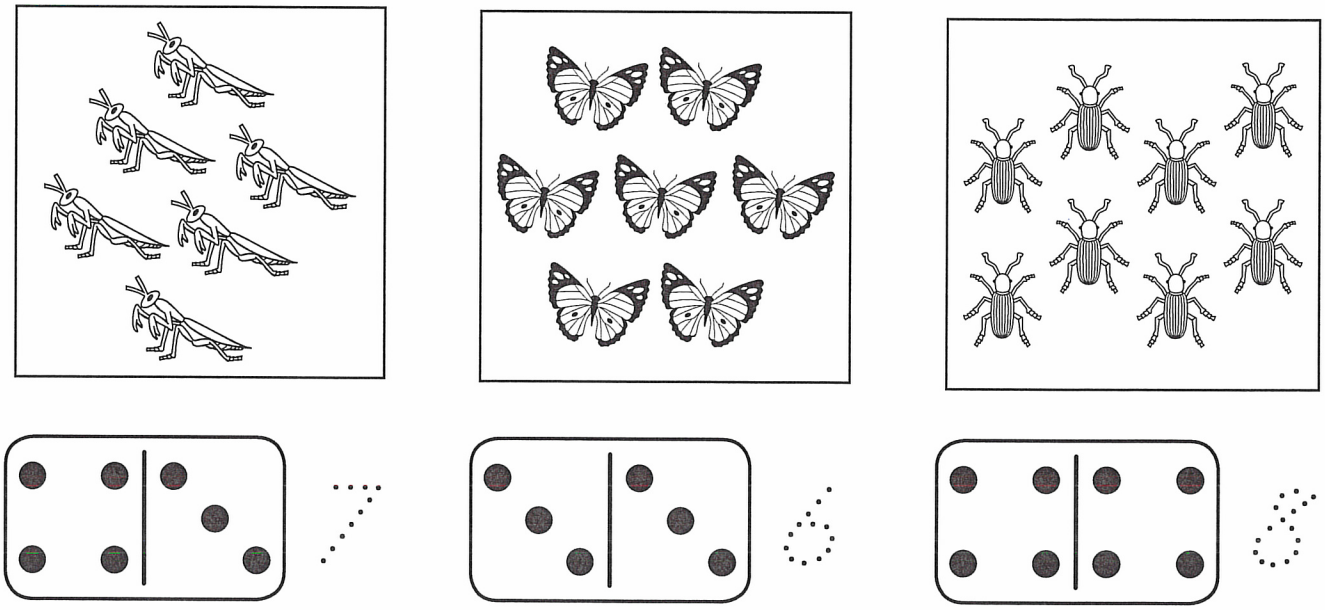

© The Math Learning Center

NOMBRE _____ **FECHA** _____

Llena las cajas

1

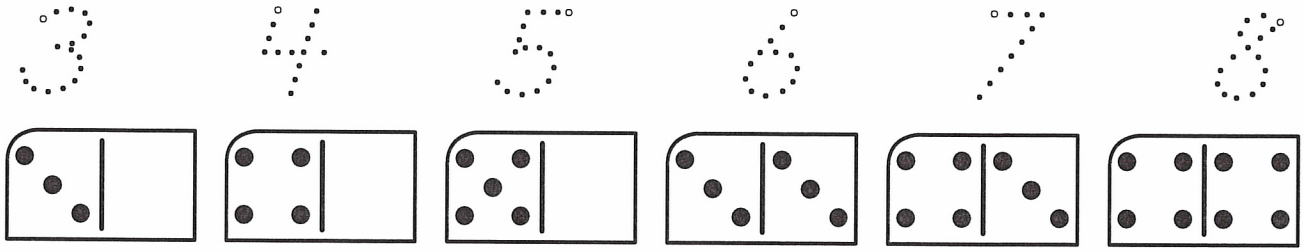

Traza los números.

2 Dibuja los artículos de abajo

Dibuja 3 insectos 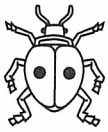	
Dibuja 4 puntos. 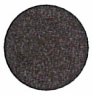	
Dibuja 5 líneas.	
Dibuja 6 huevos. 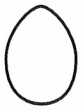	
Dibuja 7 corazones. 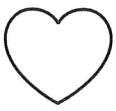	

© The Math Learning Center

NOMBRE _____ **FECHA** _____

Punto a punto

1

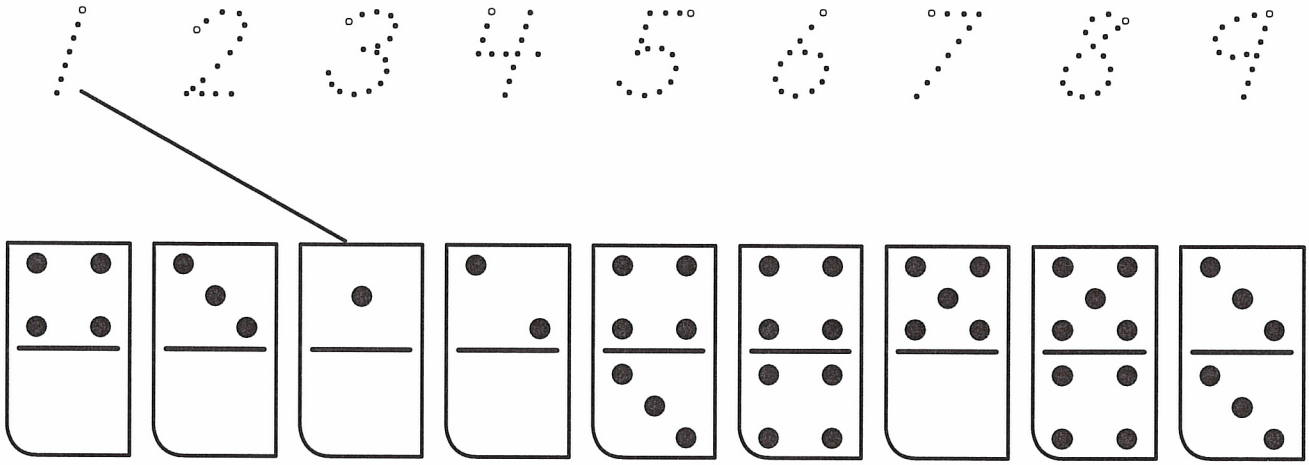

Traza los números. Dibuja una línea desde cada número hasta el dominó que corresponda.

2

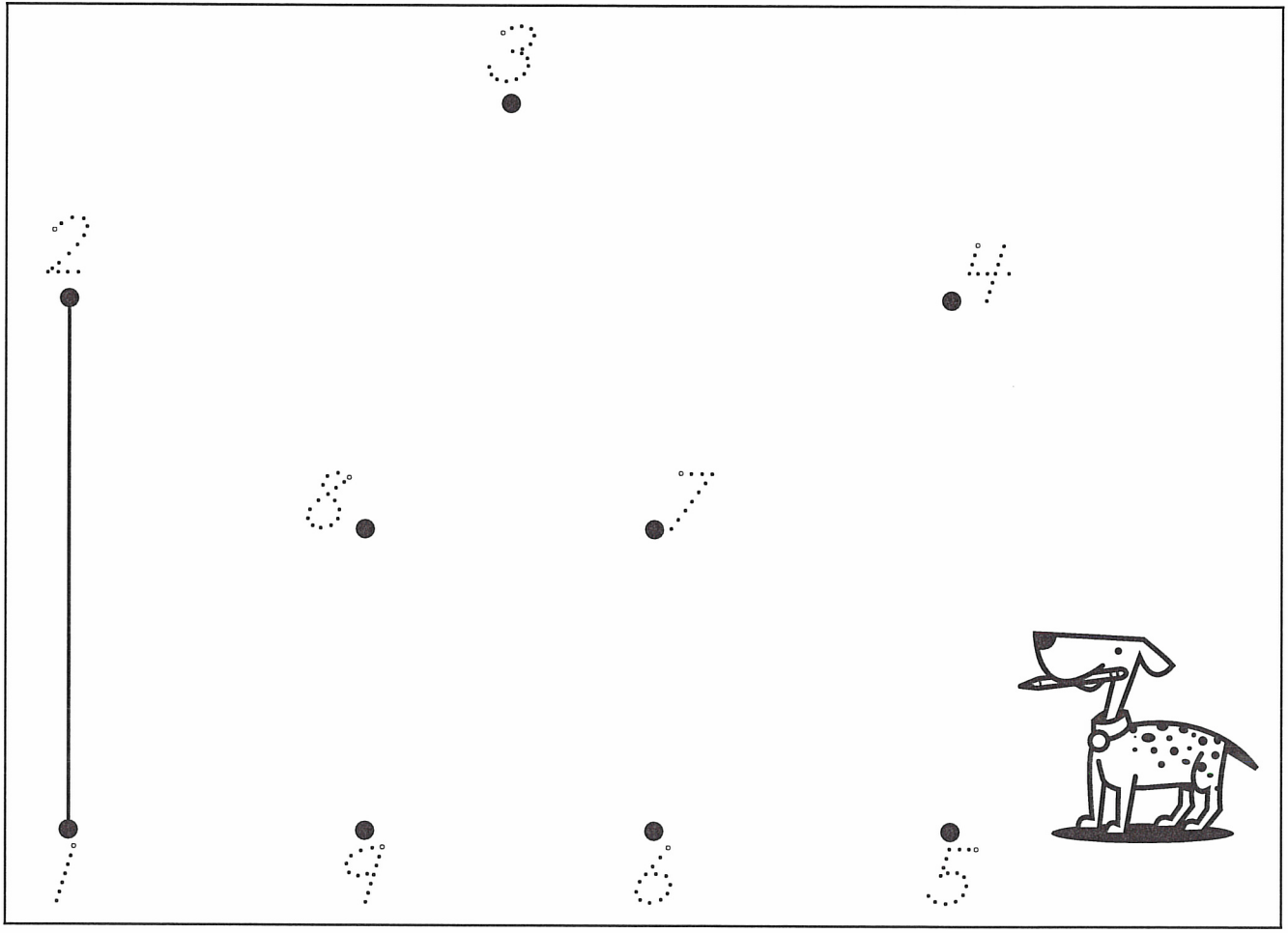

Traza los números. Conecta los puntos para hacer un dibujo.

© The Math Learning Center

NOMBRE _____ **FECHA** _____

Patrones ¿Qué sigue?

1

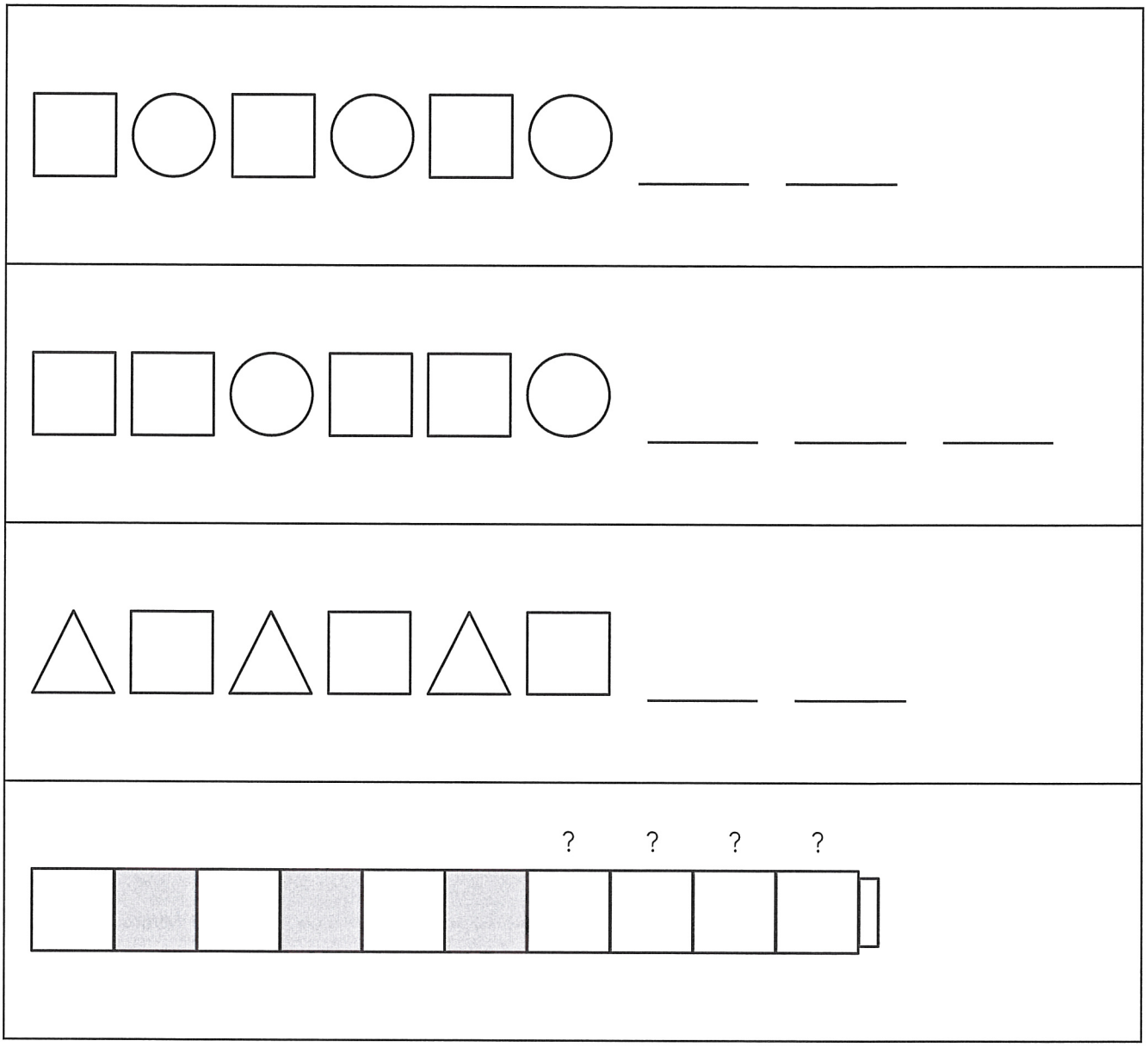

Dibuja o colorea lo que piensas que sigue en el patrón.

2 Anota los números que faltan.

1 _____ 3 4 5 _____ 7 8 _____ 10

© The Math Learning Center

NOMBRE _____ FECHA _____

¿Cuántos? Hoja 1

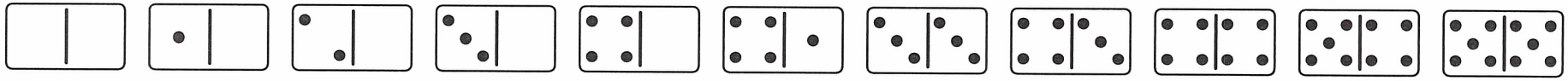

Utiliza números y dominó para ayudarte a resolver los siguientes problemas.

0 1 2 3 4 5 6 7 8 9 10

1

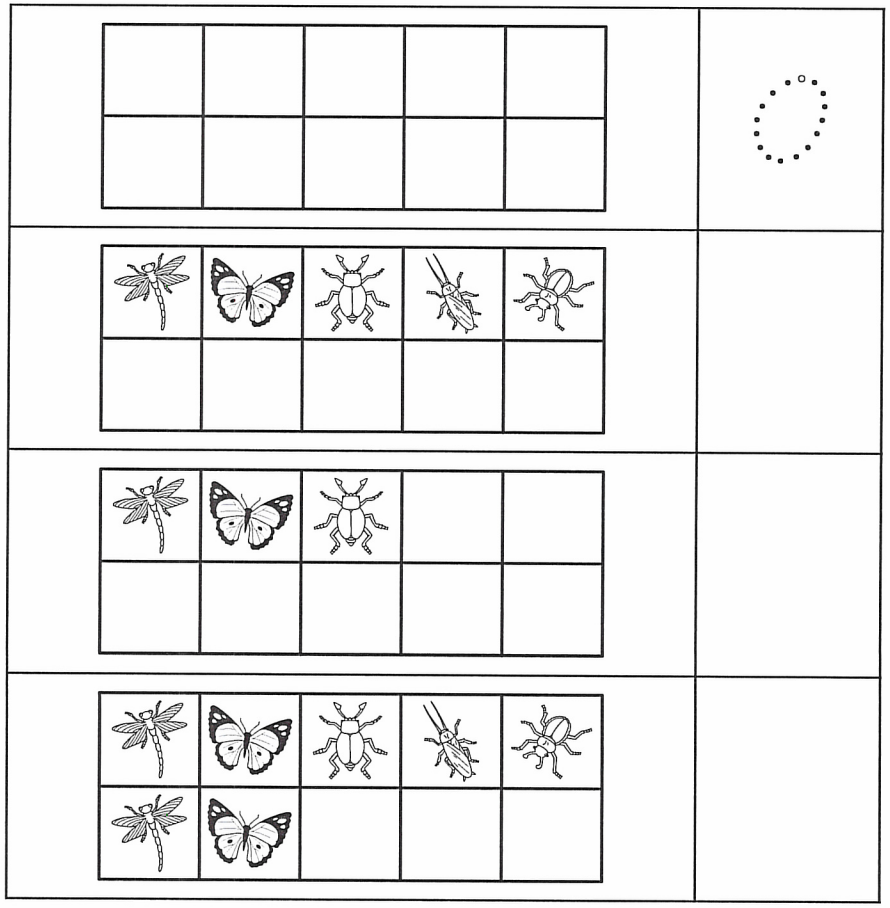

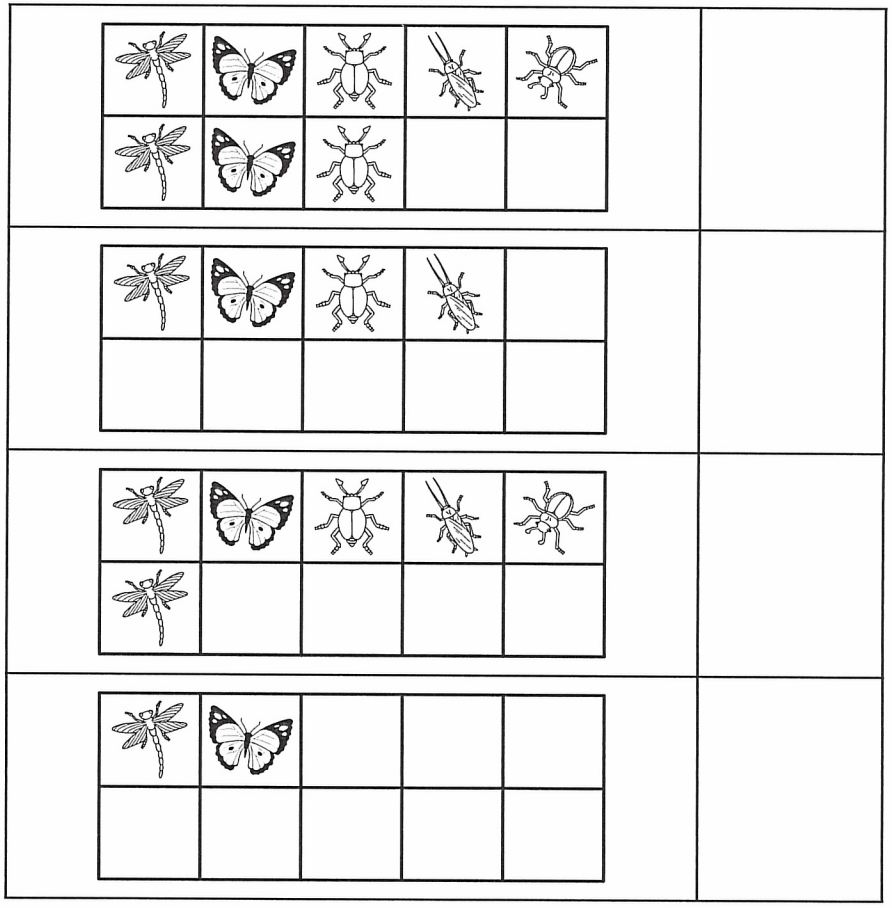

Cuenta los insectos y registra el número.

© The Math Learning Center

NOMBRE _____ FECHA _____

Lleva la cuenta ¿Cuántos palitos?

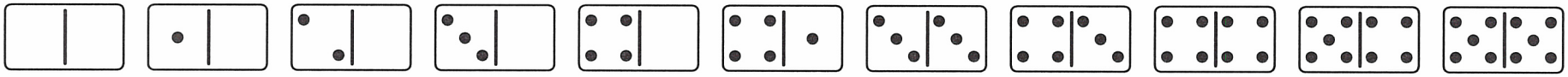

Utiliza números y dominó para ayudarte a resolver los siguientes problemas.

0 1 2 3 4 5 6 7 8 9 10

1

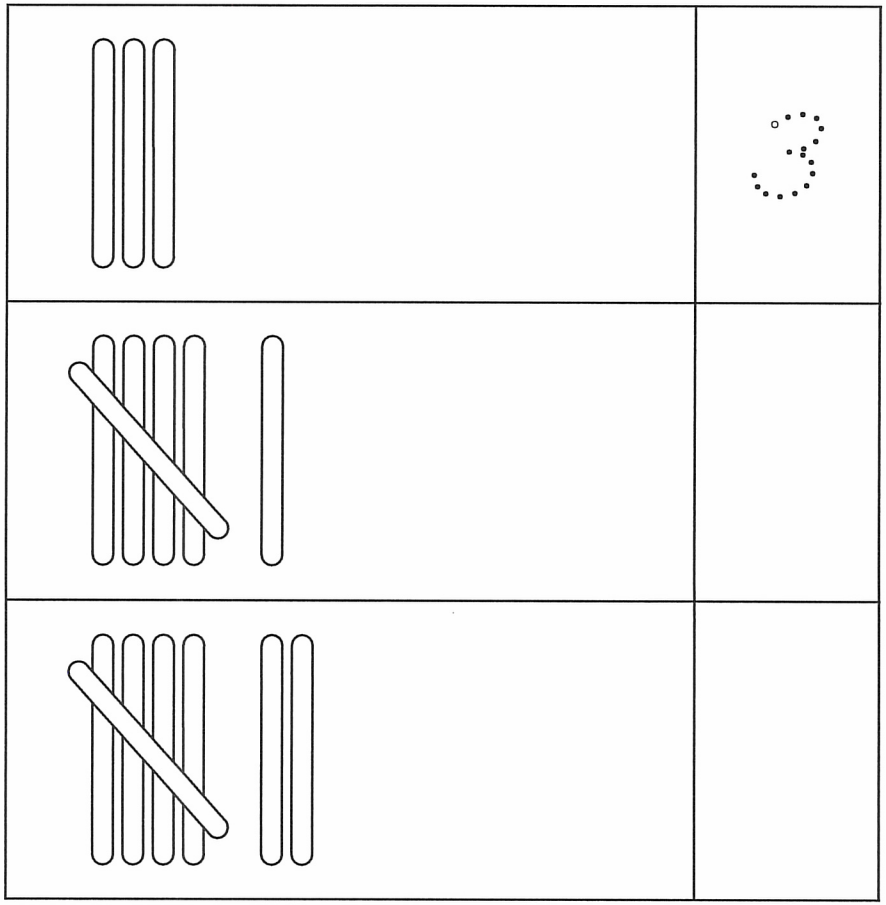

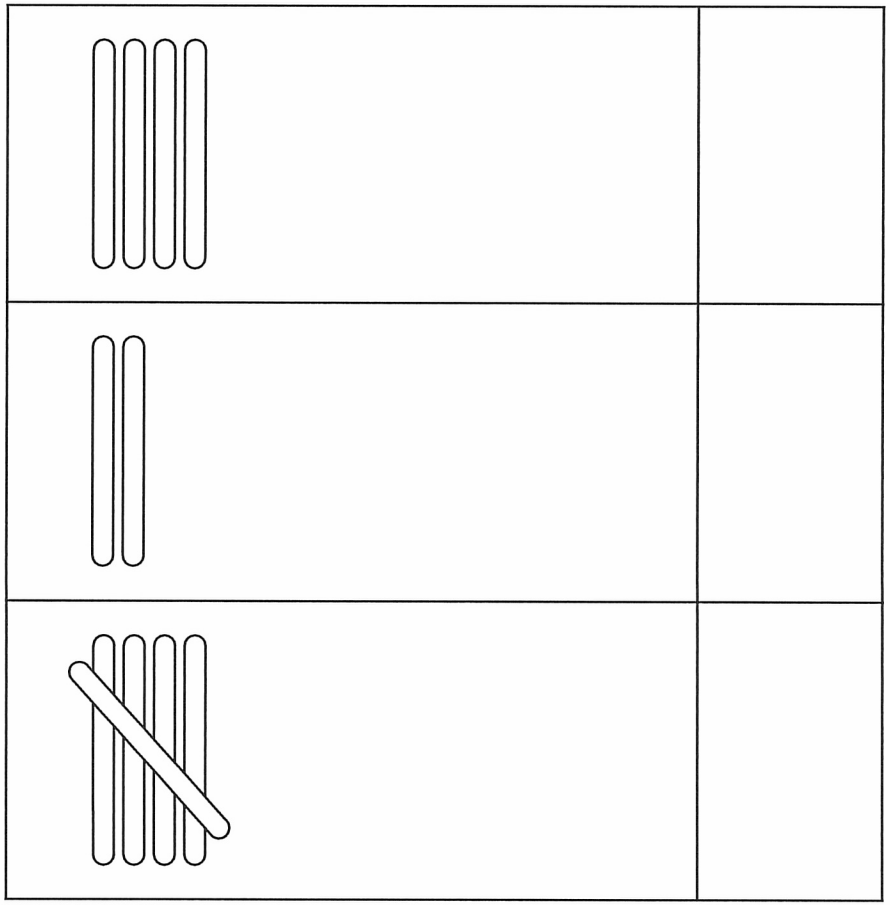

Cuenta la cantidad de palitos y registra el número.

© The Math Learning Center

NOMBRE _____ **FECHA** _____

¿Cuántos? Hoja 2

Usa los números como ayuda para resolver los problemas a continuación.

0 1 2 3 4 5 6 7 8 9 10

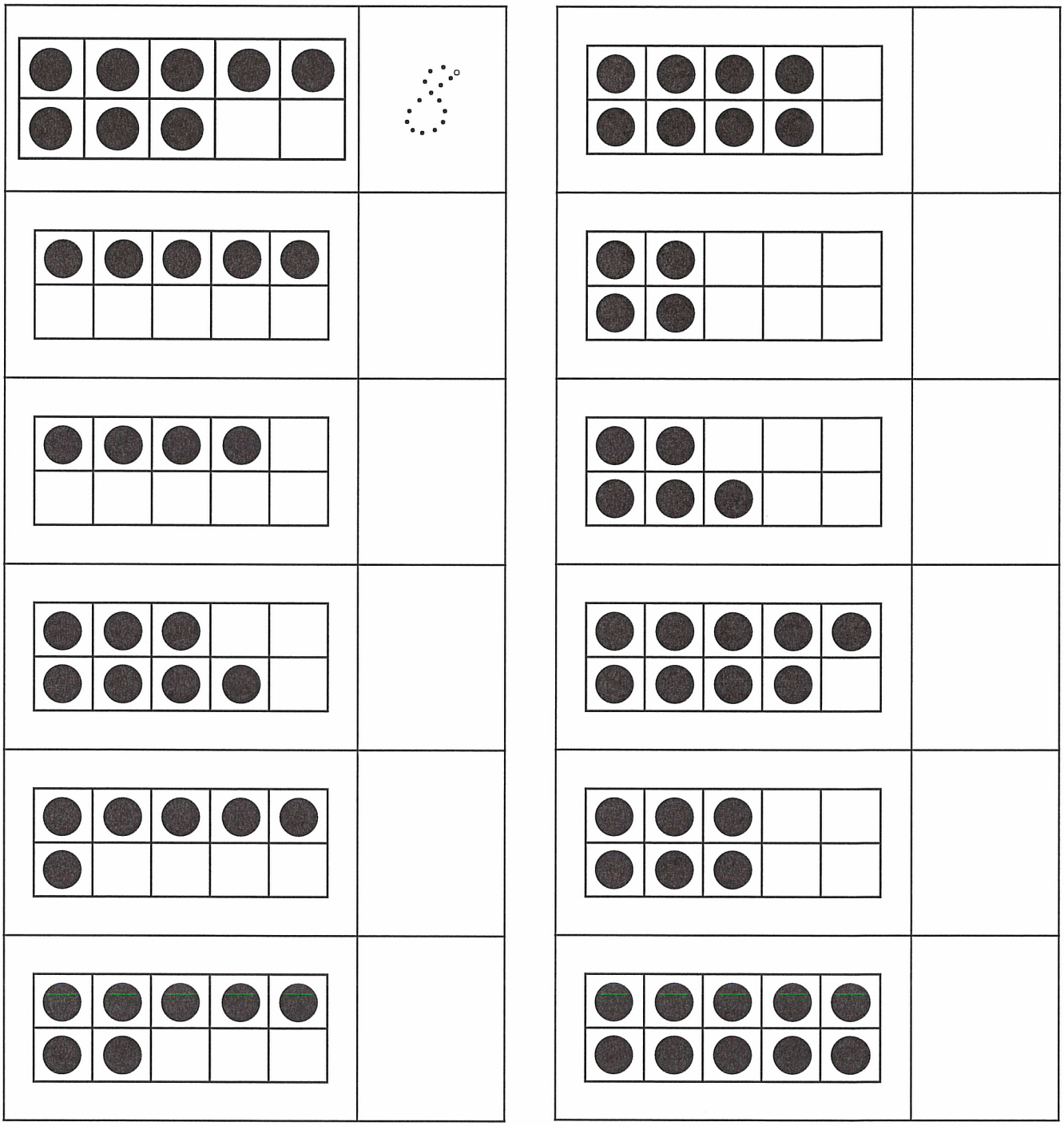

Cuenta la cantidad de puntos y anota el número.

© The Math Learning Center

NOMBRE _____ **FECHA** _____

¿Puedes encontrar la coincidencia?

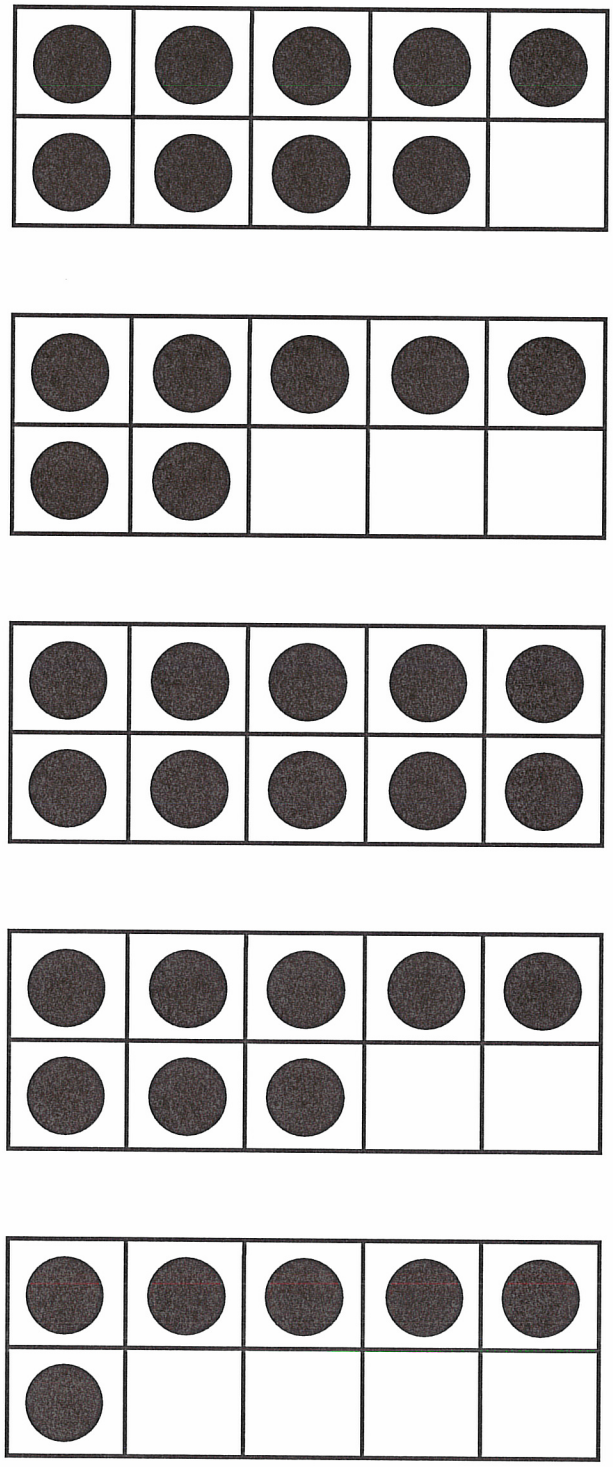

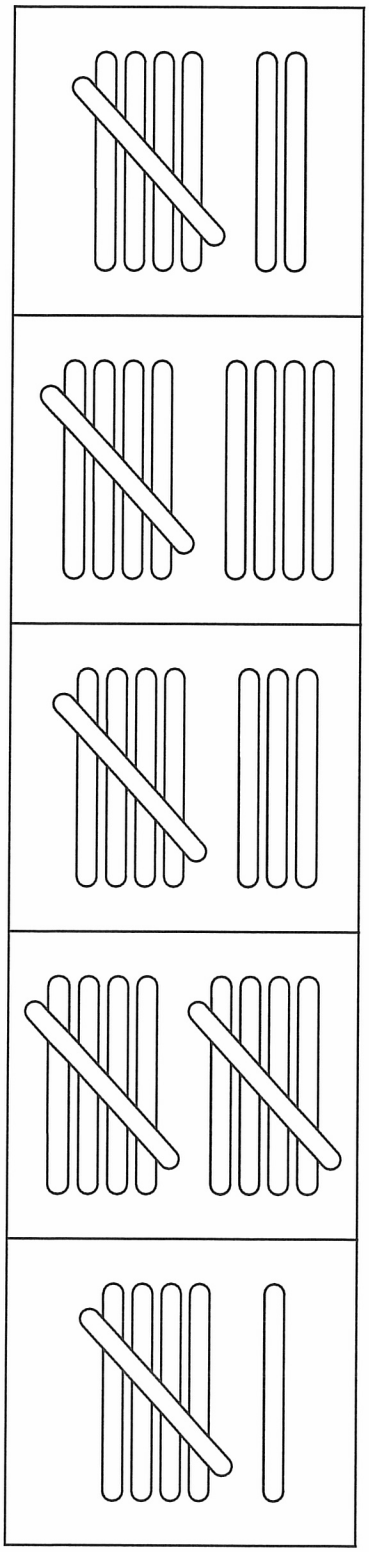

Dibuja una línea desde el marco de diez con los palitos de conteo que coincidan.

© The Math Learning Center

NOMBRE _____ **FECHA** _____

Suma uno más

Usa los números como ayuda para resolver los problemas a continuación.

0 1 2 3 4 5 6 7 8 9 10

Resuelve los problemas de suma. Usa los dibujos como ayuda.

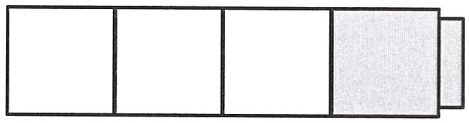

3 + 1 = _____

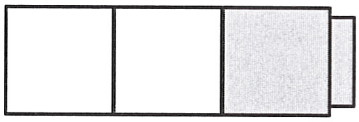

2 + 1 = _____

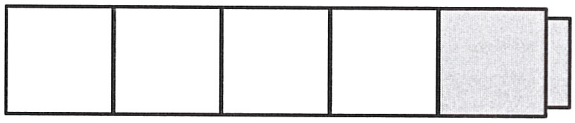

4 + 1 = _____

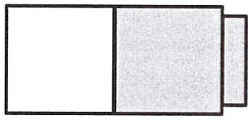

1 + 1 = _____

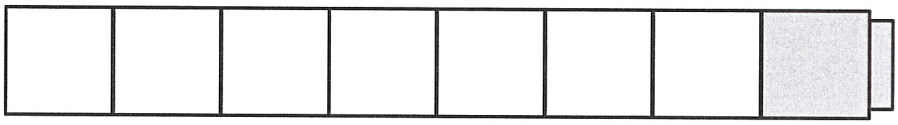

7 + 1 = _____

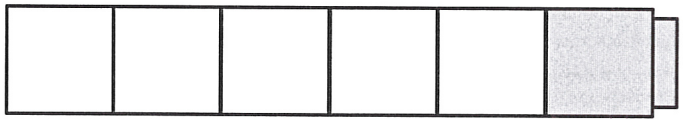

5 + 1 = _____

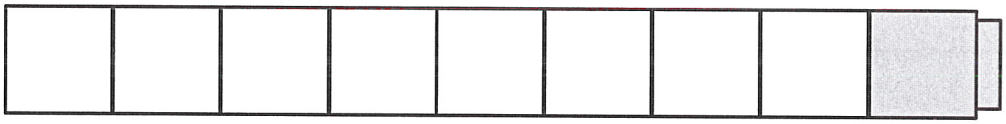

8 + 1 = _____

© The Math Learning Center